Мы готовимся к ГИА-2014

Модуль «Реальная математика»

Е.В.Акчурина

Задание 19

Часть 1

Задача 1

В среднем на 50 карманных фонариков приходится два неисправных. Найдите вероятность купить работающий фонарик.

Задача 2

В каждой пятой банке кофе согласно условиям акции есть приз. Призы распределены по банкам случайно. Галя покупает банку кофе в надежде выиграть приз. Найдите вероятность того, что Галя не найдёт приз в своей банке.

Задача 3

В среднем из каждых 80 поступивших в продажу аккумуляторов 68 аккумуляторов заряжены. Найдите вероятность того, что купленный аккумулятор не заряжен.

Задача 4

Телевизор у Светы сломался и показывает только один случайный канал. Света включает телевизор. В это время по четырём каналам из двадцати показывают кинокомедии. Найдите вероятность того, что Света попадёт на канал, где комедия не идёт.

Задача 5

В магазине стоят два платёжных автомата. Каждый из них может быть неисправен с вероятностью 0,2 независимо от другого автомата. Найдите вероятность того, что хотя бы один автомат исправен.

Задача 6

В торговом центре два одинаковых автомата продают кофе. Вероятность того, что к концу дня в каком-либо автомате закончится кофе, равна 0,2 независимо от другого автомата. Найдите вероятность того, что к концу дня кофе останется в обоих автоматах.

Задача 7

Стрелок три раза стреляет по мишеням. Вероятность попадания в мишень при одном выстреле равна 0,7. Найдите вероятность того, что стрелок первый раз попал в мишени, а последние два раза промахнулся.

Задача 8

В классе 21 ученик, среди них два друга – Вася и Витя. На уроке физкультуры класс случайным образом разбивают на 3 равные группы. Найдите вероятность того, что Вася и Витя попали в одну группу.

Задача 9

Игральную кость бросают дважды. Найдите вероятность того, что хотя бы один раз выпало число, большее 4.

Задача 10

Игральную кость бросают дважды. Найдите вероятность того, что хотя бы раз выпало число, большее 3.

Спасибо за внимание!